Le nombre 10

Nom :

Date :

Ajoute les points sur les dominos pour atteindre le nombre 10, puis complète les égalités.

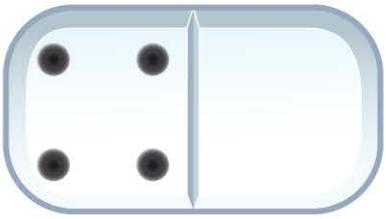

4 + ... = 10

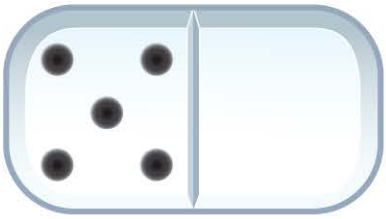

5 + ... = 10

Dessine les balles qui manquent dans chaque caisse pour arriver à 10, puis complète les égalités.

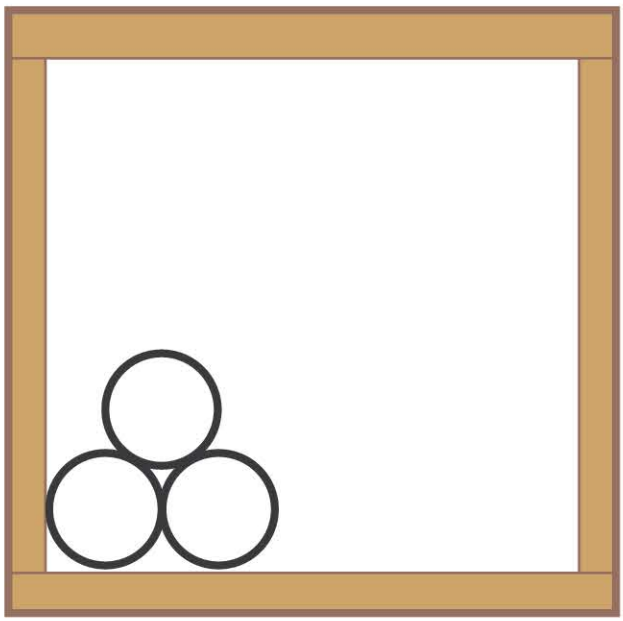

3 + ... = 10

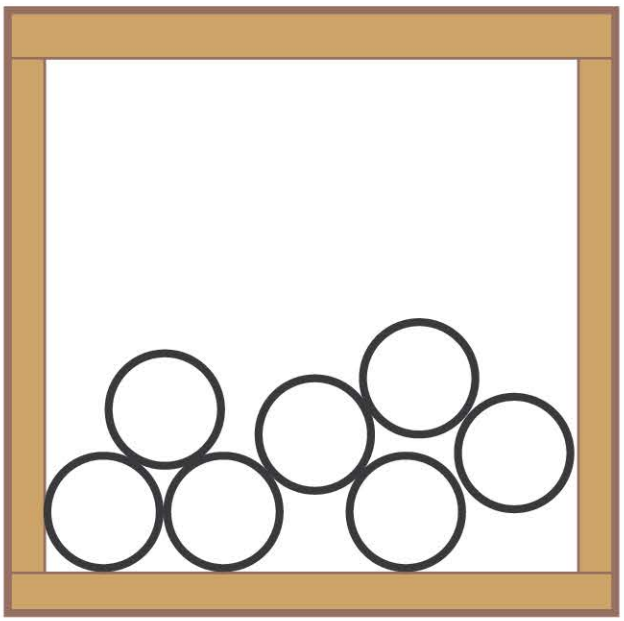

7 + ... = 10

exercicematernelle.com - Tous droits réservés.